COLÉGIO APLICATIVO

FOLHA DE ATIVIDADES

Nome

Professor:

Ano/série:

Data: _____/ _____/_____

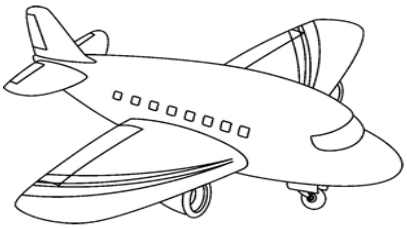

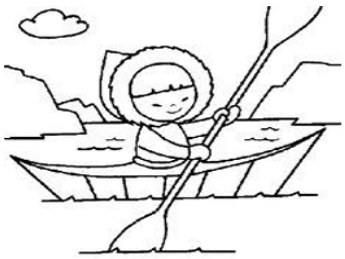

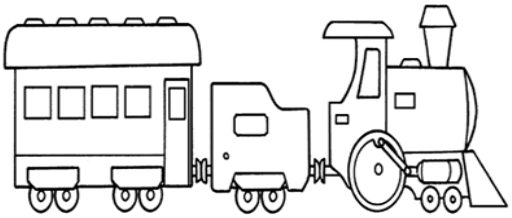

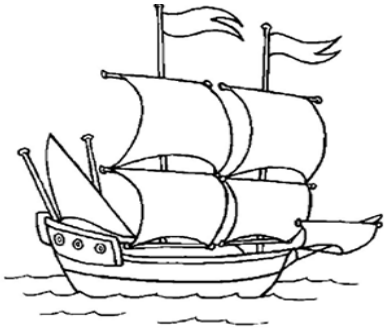

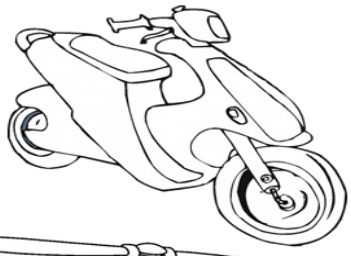

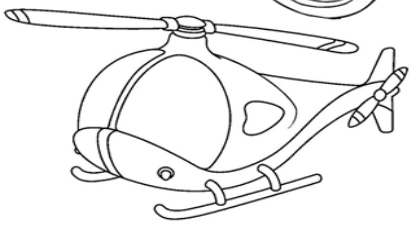

FAÇA A CORRESPONDÊNCIA.

AÉREO

TERRESTRE

AQUÁTICO

2- RECORTE E COLE FIGURAS DE MEIOS DE TRANSPORTE...

TERRESTRE	AÉREO	AQUÁTICO

COLÉGIO APLICATIVO

FOLHA DE ATIVIDADES

Nome

Professor:

Ano/série:

Data: _____/ _____/_____

1-

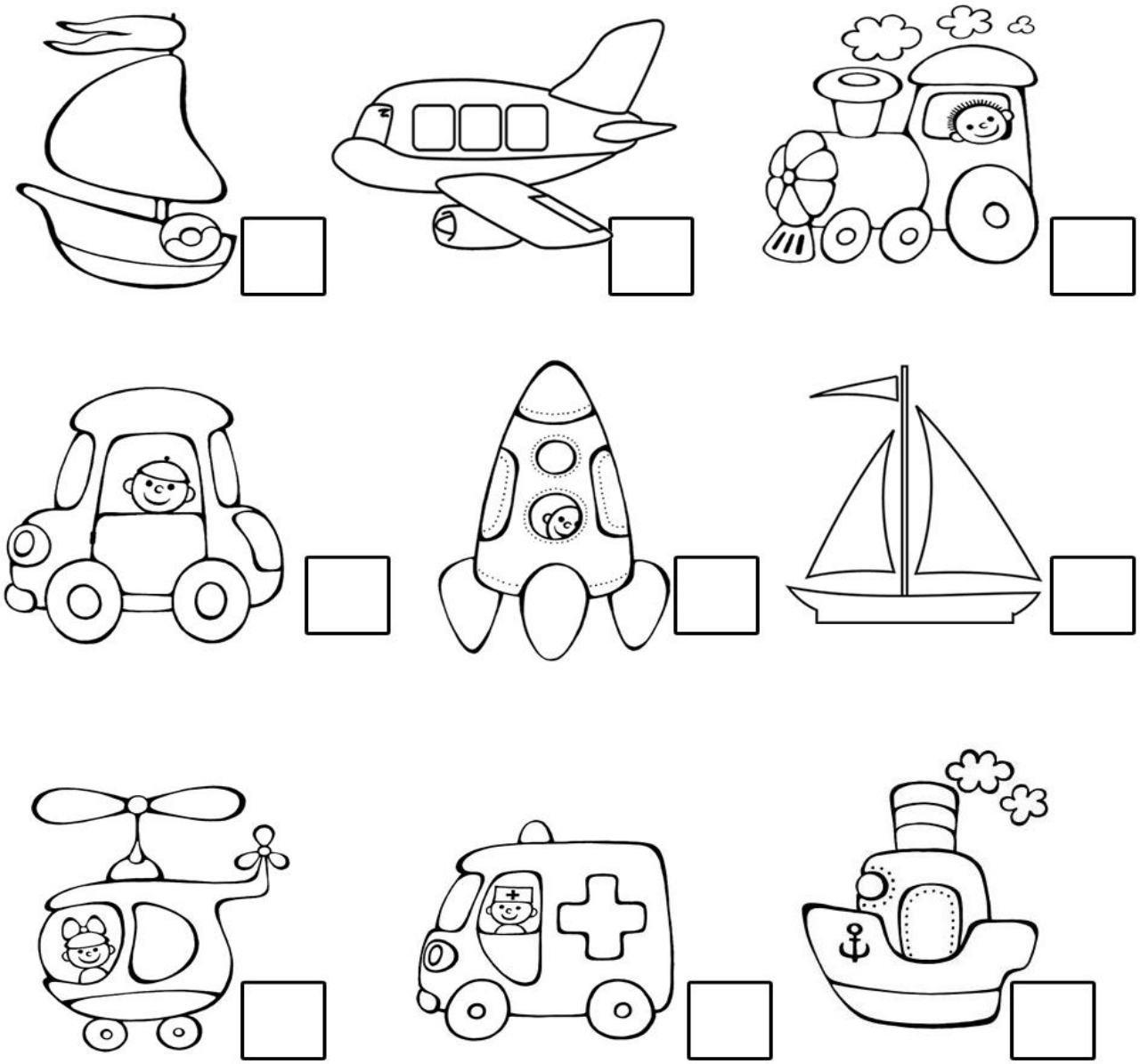

CLASSIFIQUE OS MEIOS DE TRANSPORTES, SEGUINDO A LEGENDA

1 AÉREO 2 TERRESTRE 3 AQUÁTICO

COLÉGIO APLICATIVO

FOLHA DE ATIVIDADES

Nome

Professor:

Ano/série:

Data: _____/ _____/_____

OS BAIRROS

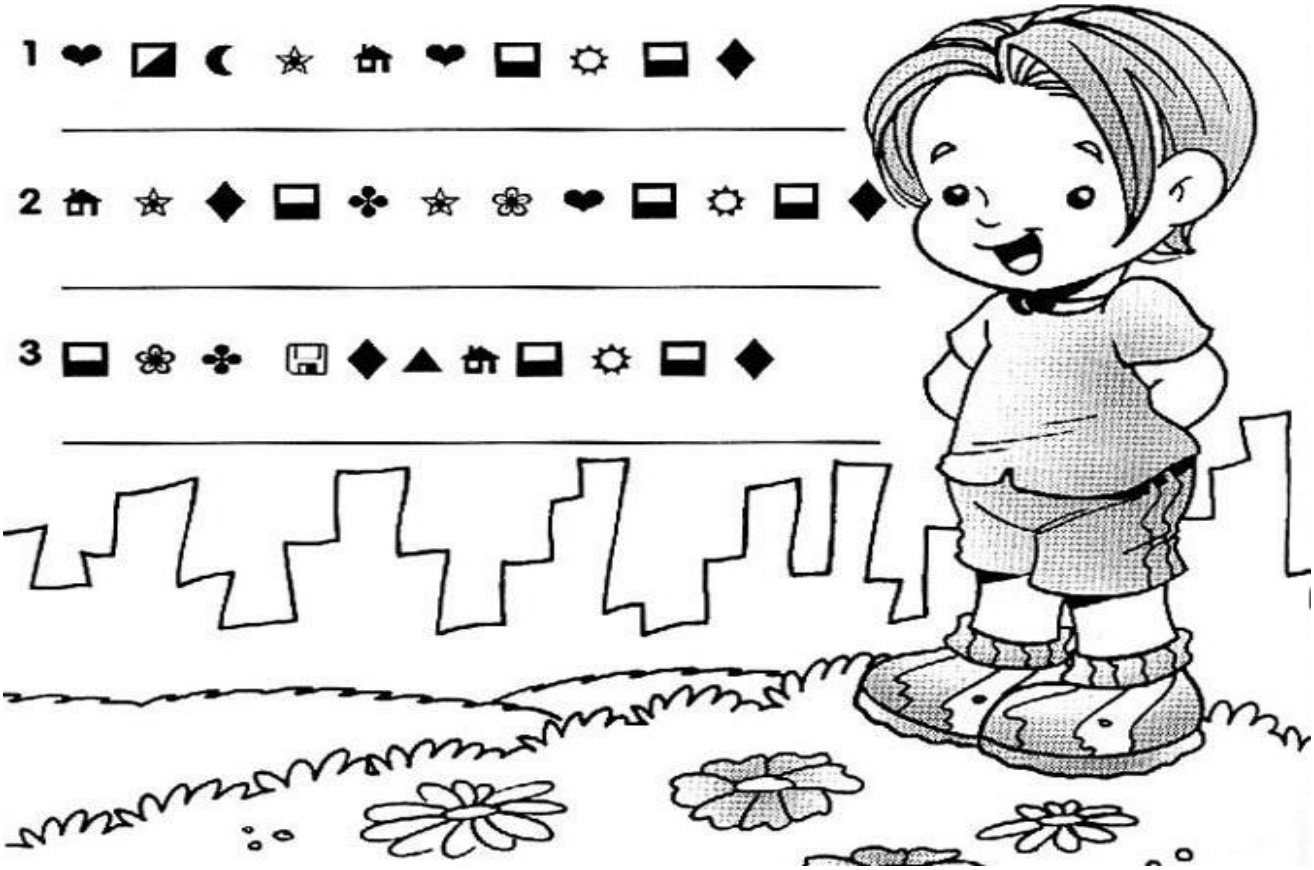

Decifre os códigos e descubra os tipos de bairro que existem.

▬ I	◪ O	☼ A	☾ M	◆ S	☆ E
✤ D	🖫 U	🏠 R	❤ C	❀ N	▲ T

1 ❤ ◪ ☾ ☆ 🏠 ❤ ▬ ☼ ▬ ◆

_____

2 🏠 ☆ ◆ ▬ ✤ ☆ ❀ ❤ ▬ ☼ ▬ ◆

_____

3 ▬ ❀ ✤ 🖫 ◆ ▲ 🏠 ▬ ☼ ▬ ◆

_____

COLÉGIO APLICATIVO

FOLHA DE ATIVIDADES

Nome

Professor:

Ano/série:

Data: _____/ _____/_____

PONTOS DE REFERÊNCIA

Os pontos de referência são elementos que nos orientam, para chegarmos a diferentes lugares, que não conhecemos ainda.

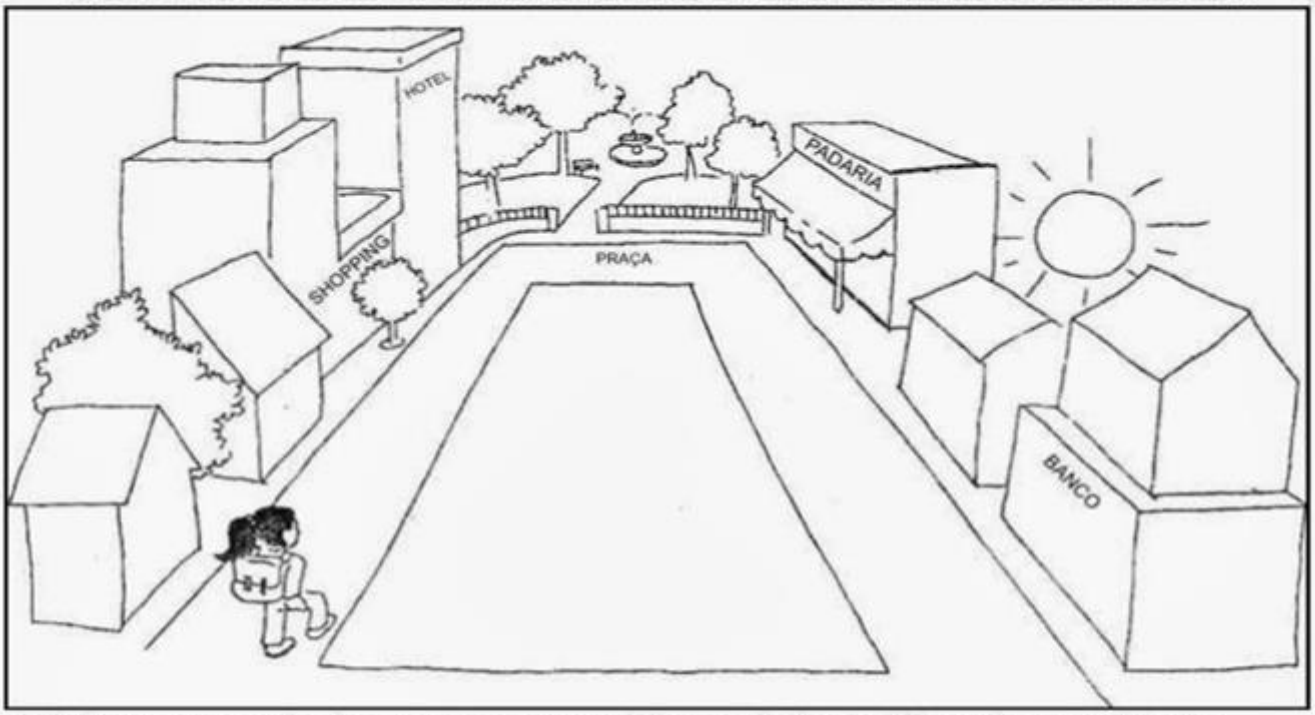

Aninha mora perto da praça, sua casa fica ao lado do Shooping, em frente a casa do Daniel.

Circule na imagem a casa da Aninha.

Desenhe sua casa e alguns pontos de referência próximos a ela.

COLÉGIO APLICATIVO

FOLHA DE ATIVIDADES

Nome

Professor:

Ano/série:

Data: _____/ _____/_____

O QUE HÁ NA MINHA RUA!

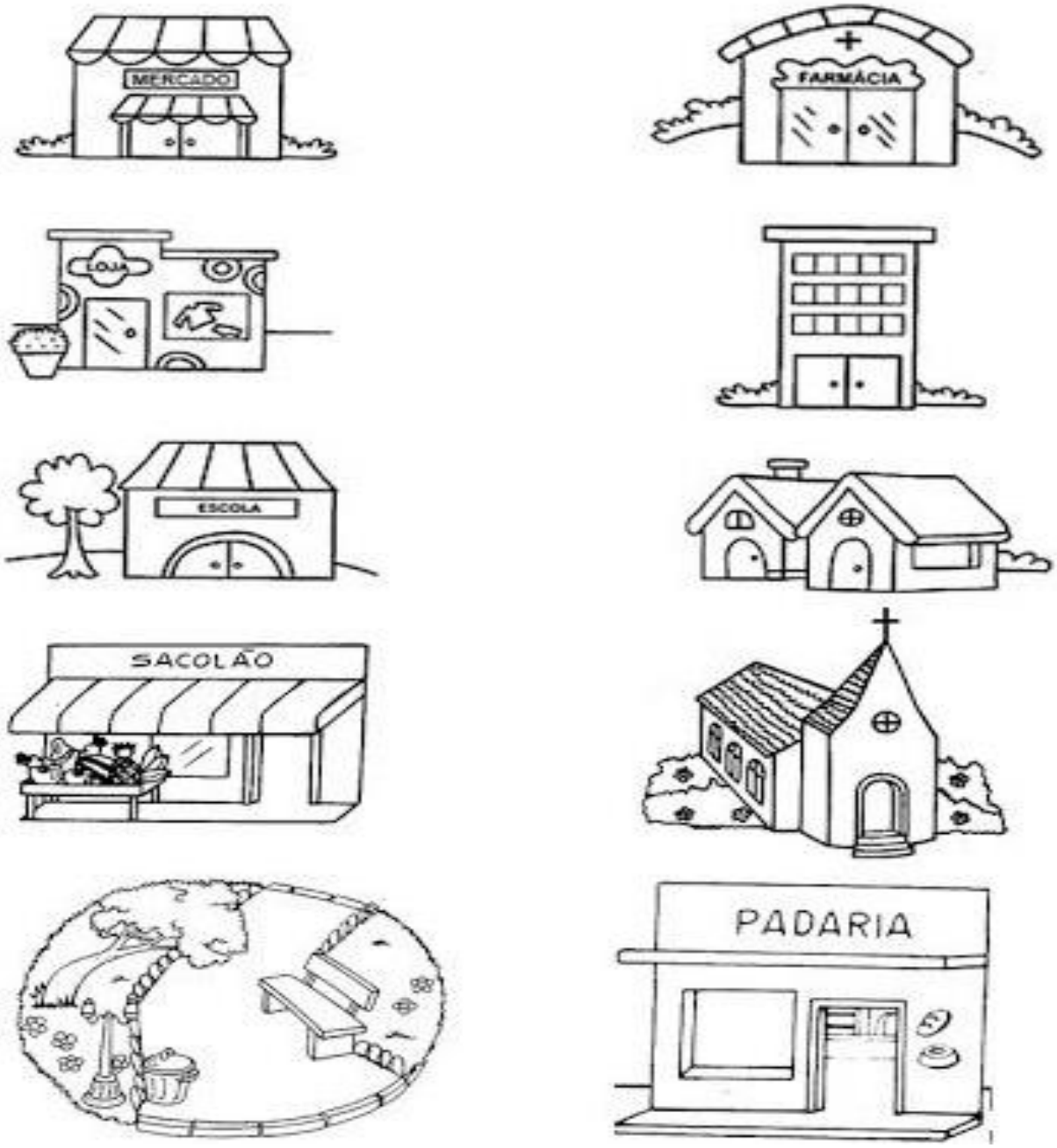

PINTE O QUE HÁ NA RUA ONDE VOCÊ MORA.